Educación Infantil

Vicens Vives

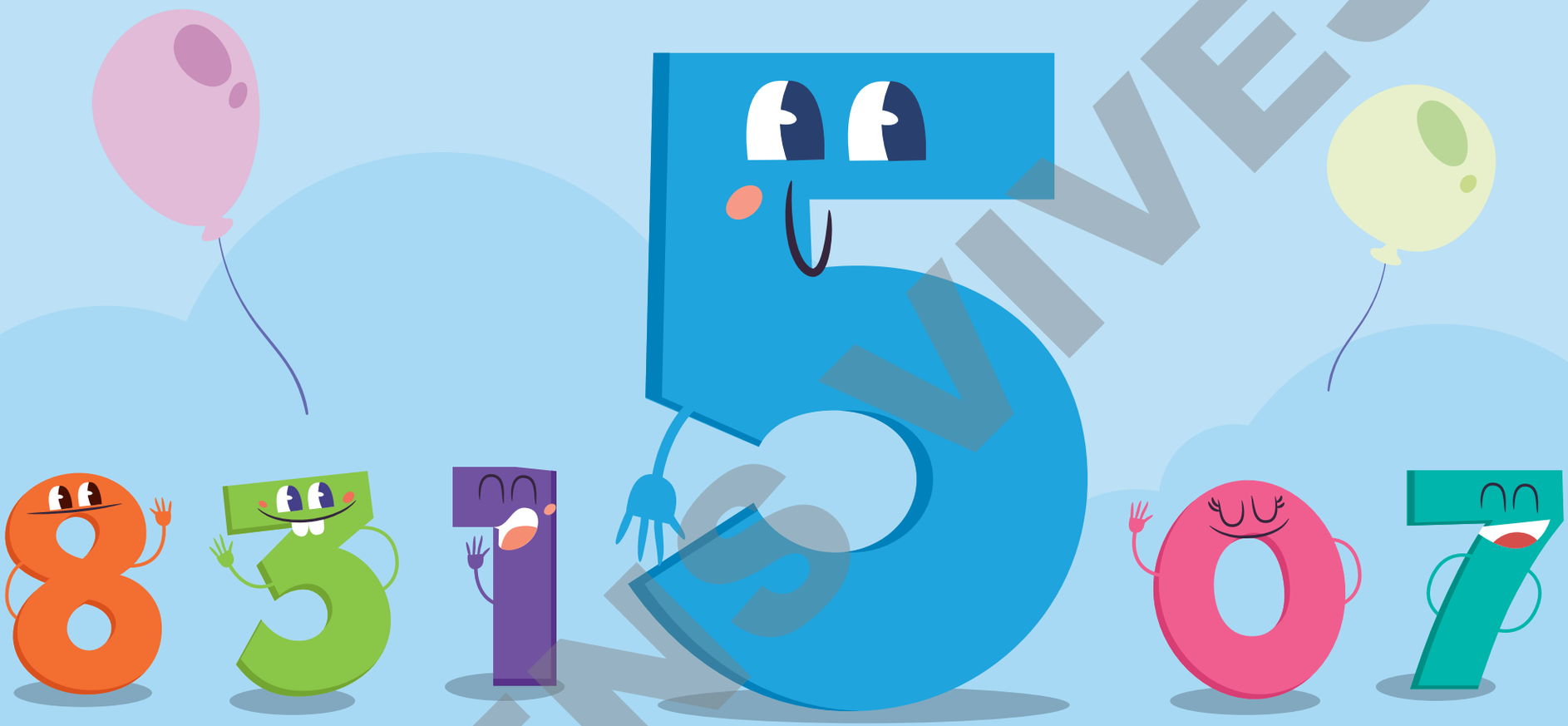

+ que números

M.ª D. Miguel Foronda

COMPROMETIDOS CON LOS OBJETIVOS DE DESARROLLO SOSTENIBLE

ACCEDE a todos los recursos digitales

VICENS VIVES - EJEMPLAR DE MUESTRA - PROHIBIDA SU COMERCIALIZACIÓN

1

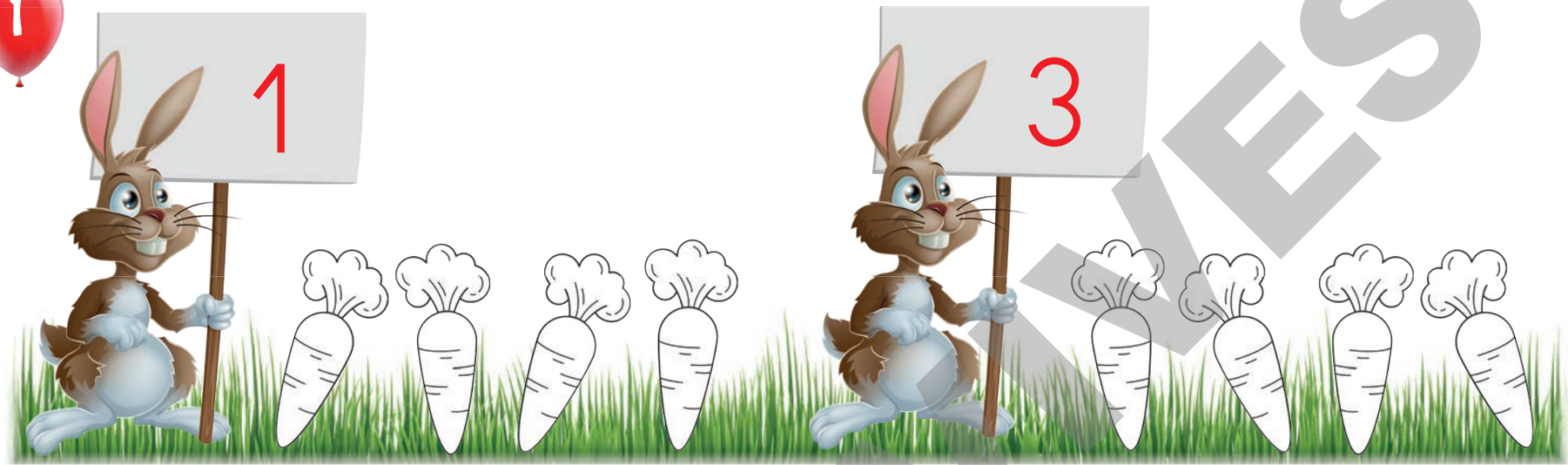

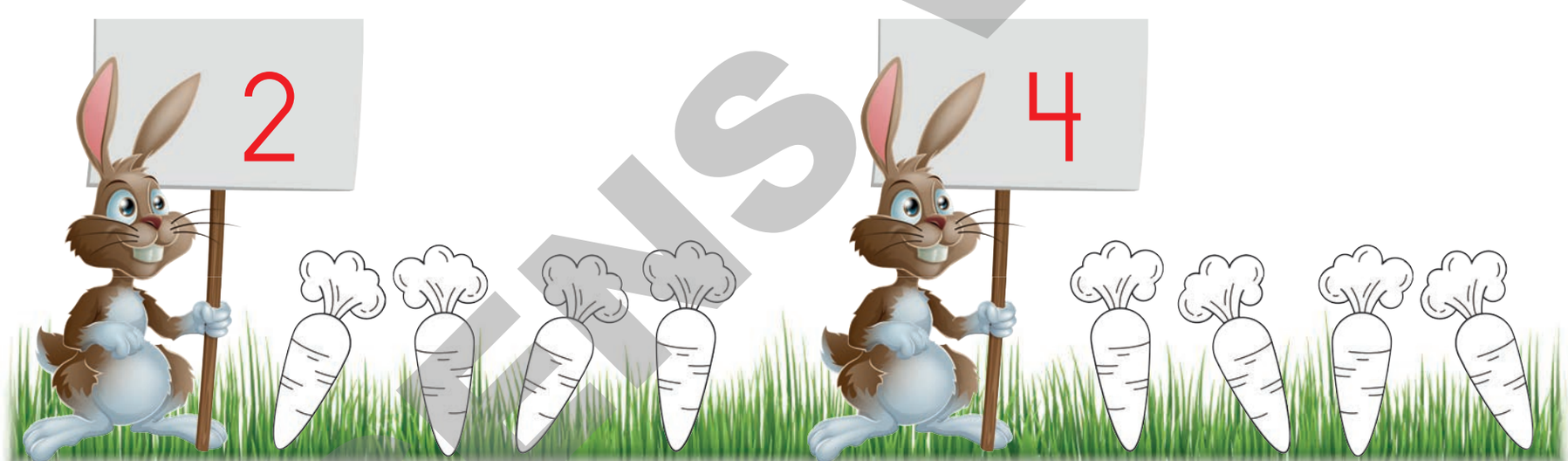

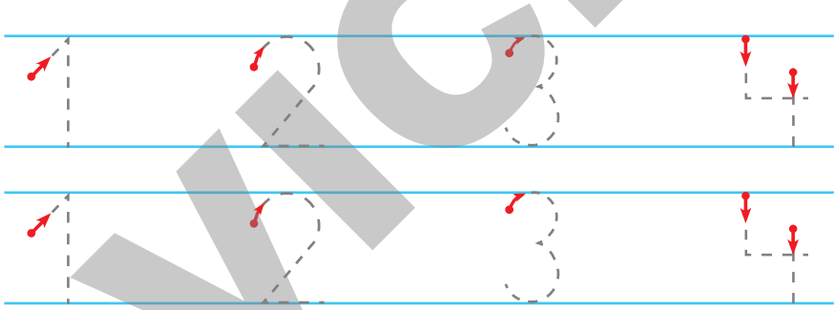

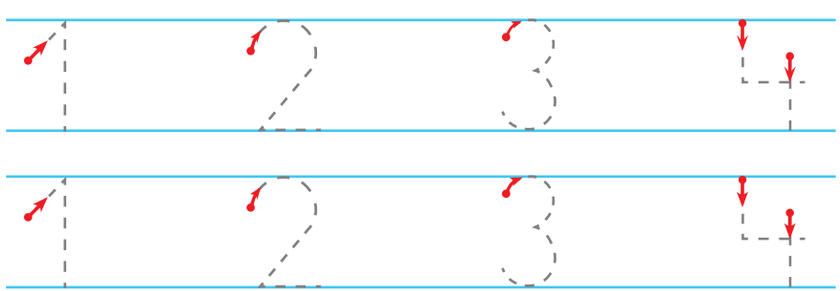

- Colorear las zanahorias que indica el cartel en cada grupo.
- Repasar y completar las grafías de los números.

VICENS VIVES - EJEMPLAR DE MUESTRA - PROHIBIDA SU COMERCIALIZACIÓN

© EDITORIAL VICENS VIVES

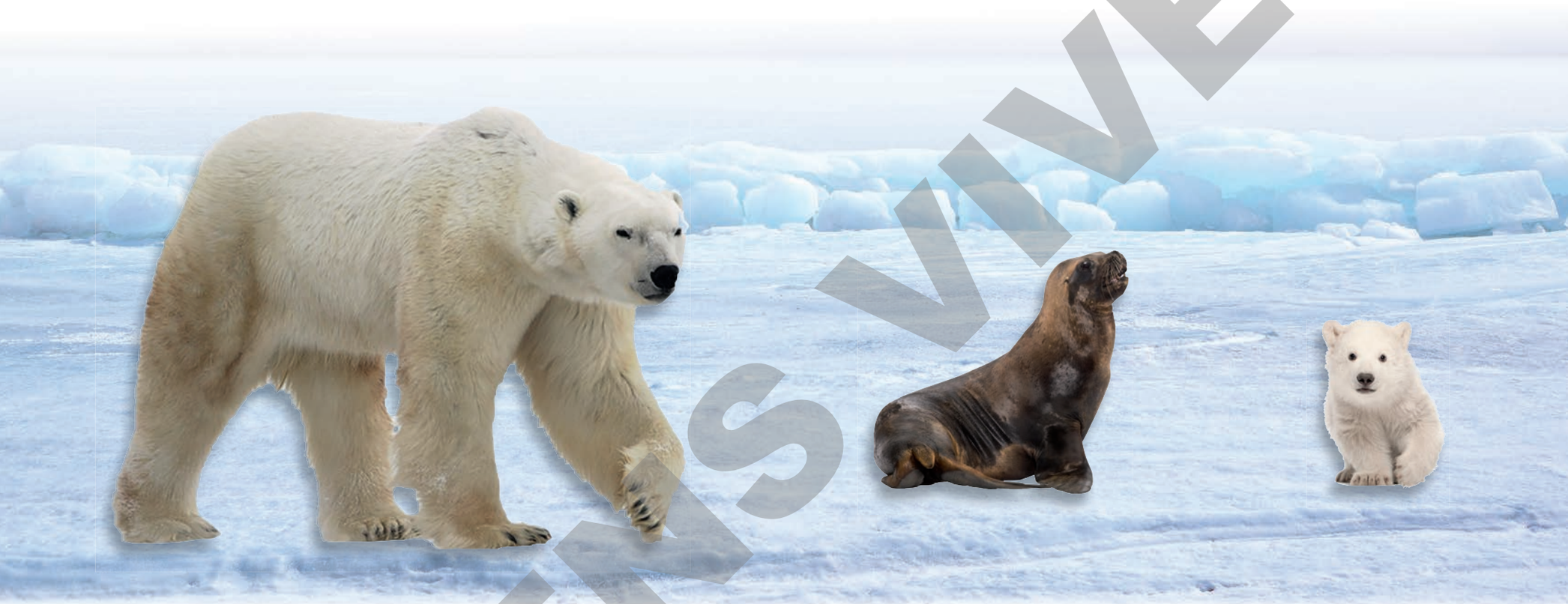

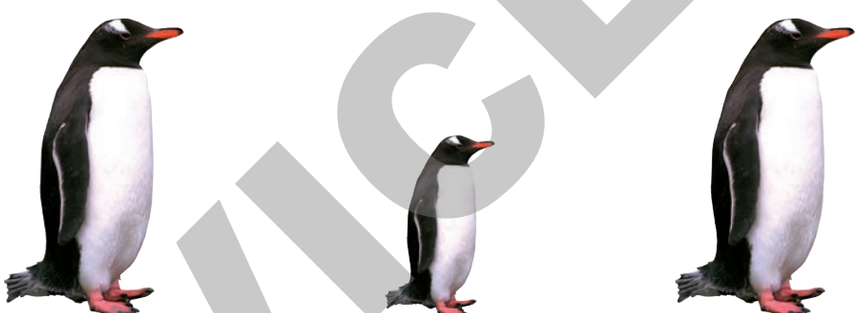

2

MÁS GRANDE

MÁS PEQUEÑO

- Pegar trozos de papeles blancos sobre el animal más grande y rodear el más pequeño.
- Completar con adhesivos la serie de pingüinos «más grande-más pequeño».

© EDITORIAL VICENS VIVES

VICENS VIVES - EJEMPLAR DE MUESTRA - PROHIBIDA SU COMERCIALIZACIÓN

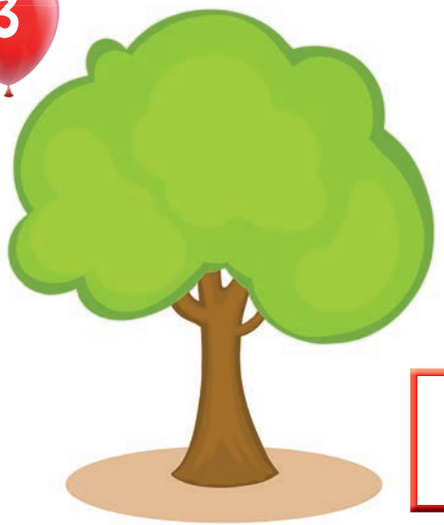

1

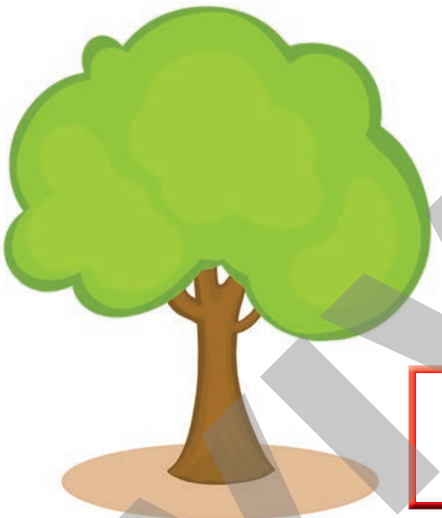

3

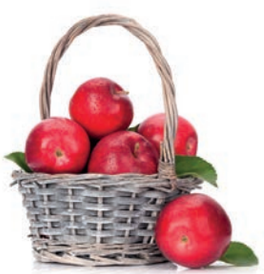

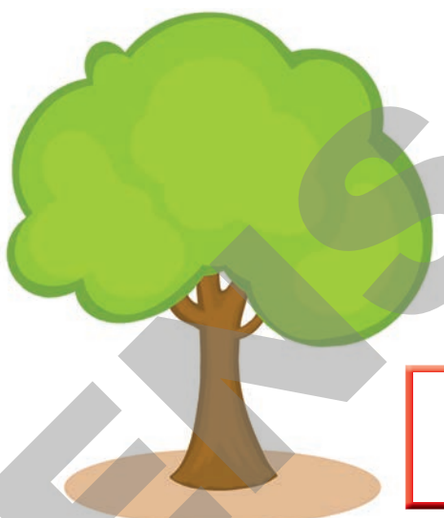

2

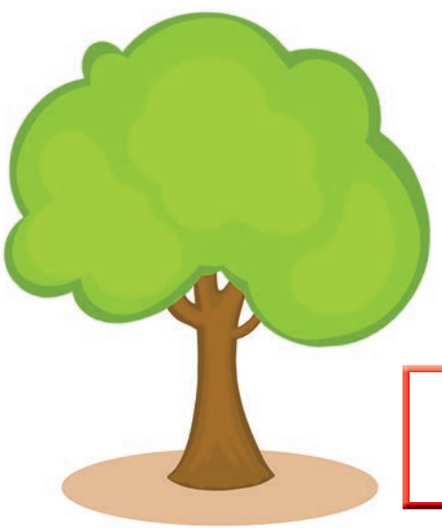

4

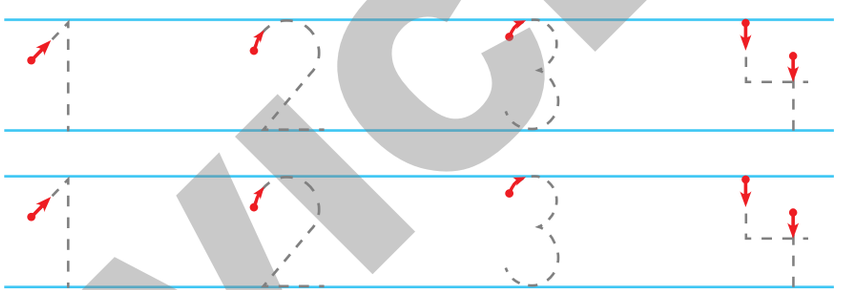

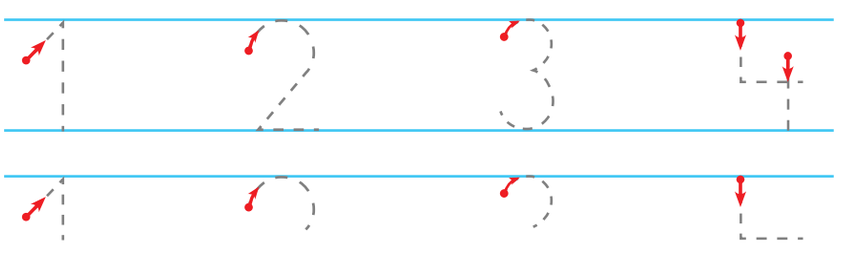

- Dibujar tantas manzanas en cada árbol como indica la etiqueta.
- Repasar y completar las grafías de los números.

VICENS VIVES

© EDITORIAL VICENS VIVES

VICENS VIVES - EJEMPLAR DE MUESTRA - PROHIBIDA SU COMERCIALIZACIÓN

CINCO

5

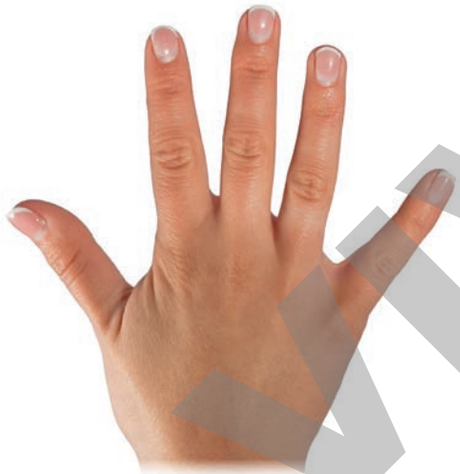

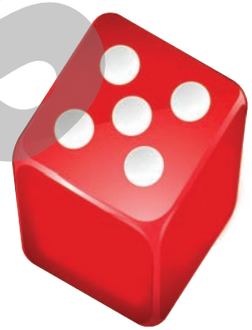

5

5 5 5 5 5

- Colocar los dedos de la mano como los de la fotografía y contarlos.
- Observar y contar los puntos del dado.
- Repasar las grafías del número 5.

© EDITORIAL VICENS VIVES

VICENS VIVES - EJEMPLAR DE MUESTRA - PROHIBIDA SU COMERCIALIZACIÓN

5

A UN LADO - A OTRO LADO

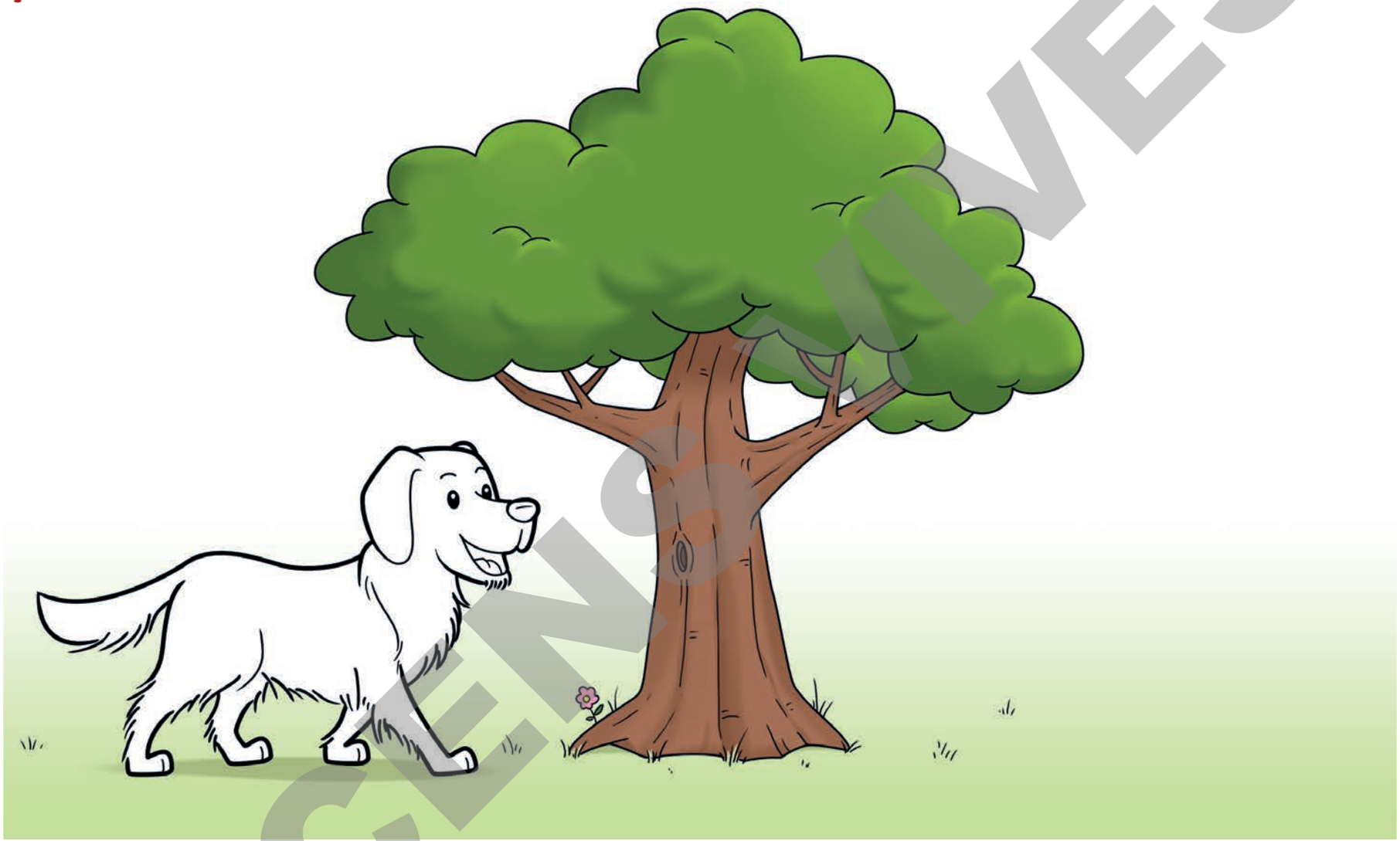

5 5 5 5 5 5

- Colorear el perro que está a un lado del árbol y pegar al otro lado del árbol el adhesivo de su comida.
- Pegar el adhesivo de un sol a un lado del árbol y al otro lado el adhesivo de una nube.
- Repasar las grafías de los números.

© EDITORIAL VICENS VIVES

VICENS VIVES - EJEMPLAR DE MUESTRA - PROHIBIDA SU COMERCIALIZACIÓN

6

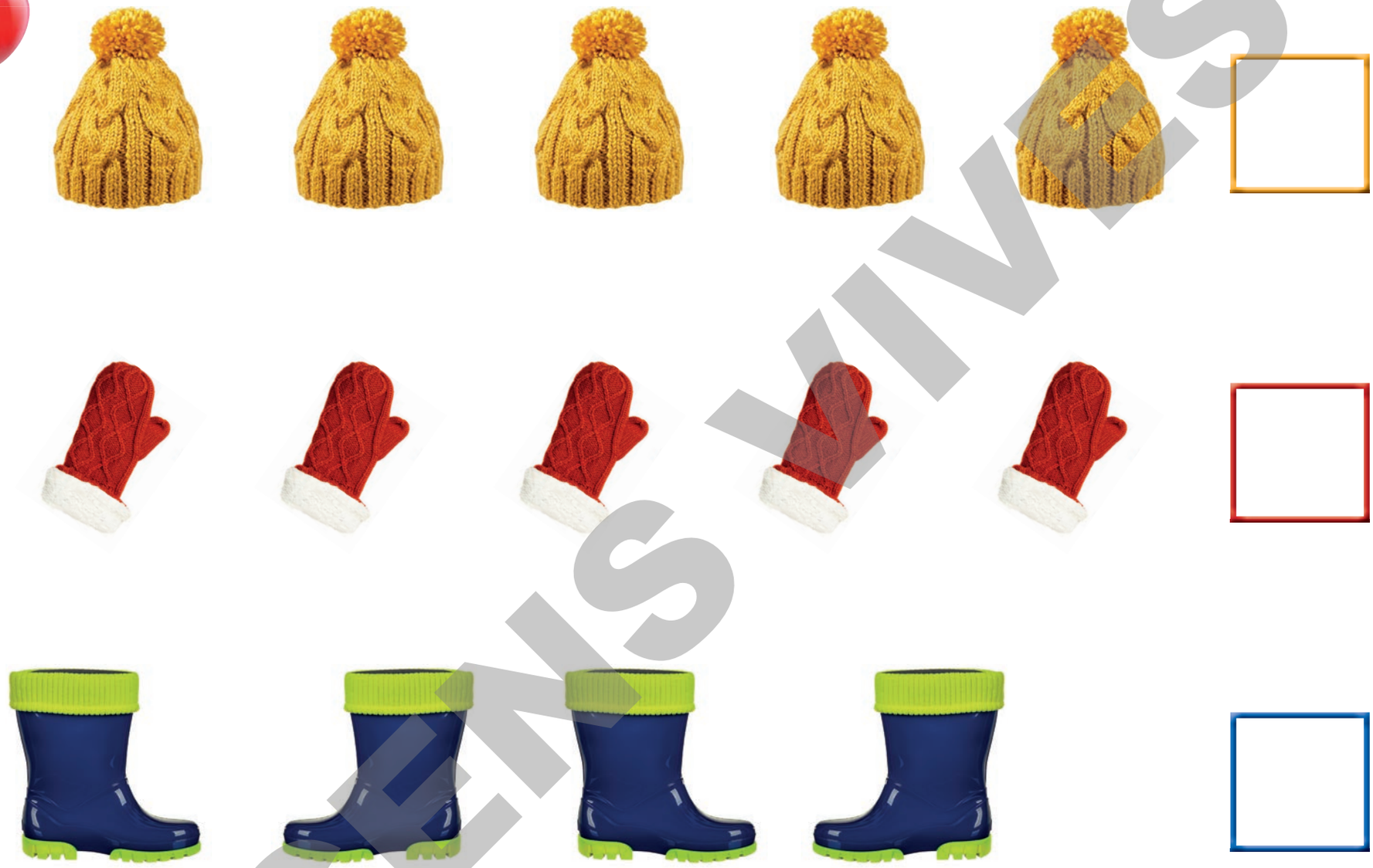

5 5 5 5 5 5

- Contar y escribir en la etiqueta el número de elementos que hay en cada fila.
- Repasar las grafías de los números.

© EDITORIAL VICENS VIVES

VICENS VIVES - EJEMPLAR DE MUESTRA - PROHIBIDA SU COMERCIALIZACIÓN